IZOMETRIČNA PROJEKCIJA

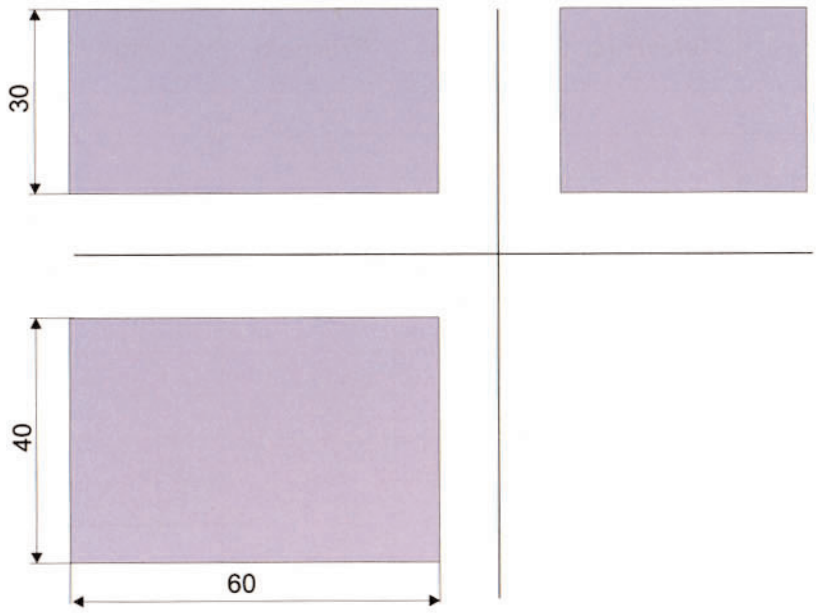

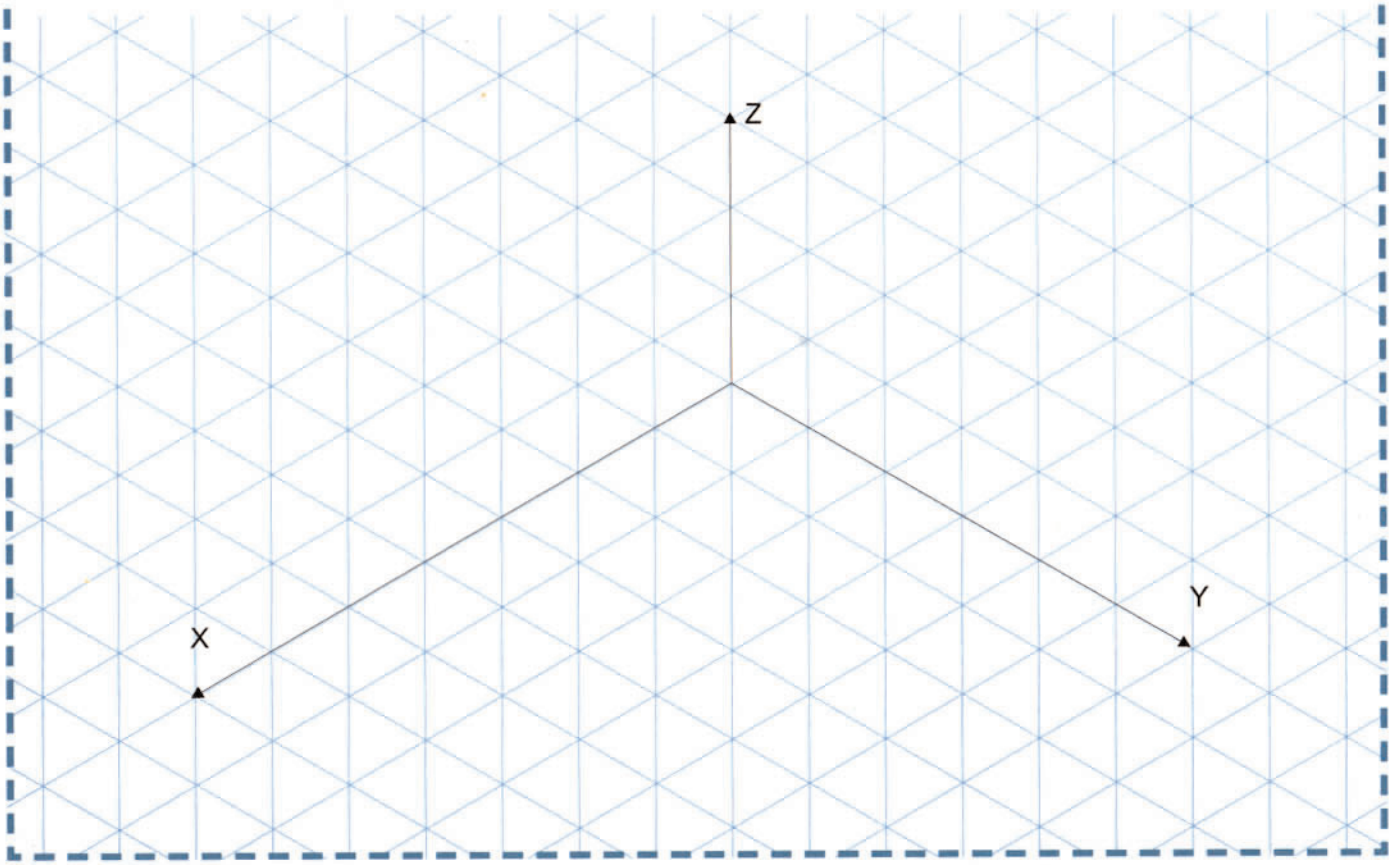

Kvader, ki je narisan v pravokotni projekciji, skiciraj v izometrični projekciji.

Ime in priimek _____ Razred _____ Datum _____

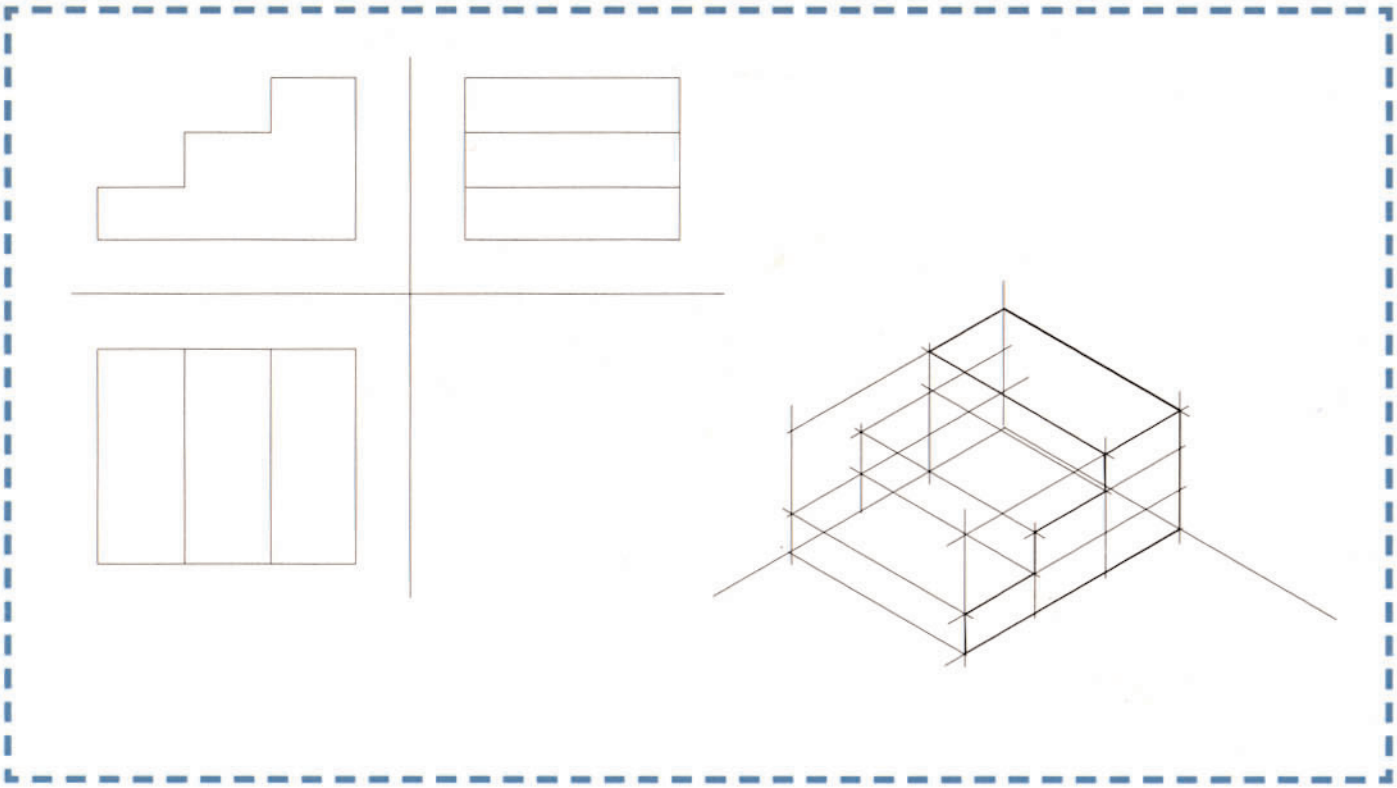

Na levi je v pravokotni projekciji narisan predmet. Dokončaj njegovo risbo v izometrični projekciji, tako da izvlečeš vidne robove.

Na desni je nedokončana izometrična projekcija hiše. Izvleči vse vidne robove ter okna in vrata.

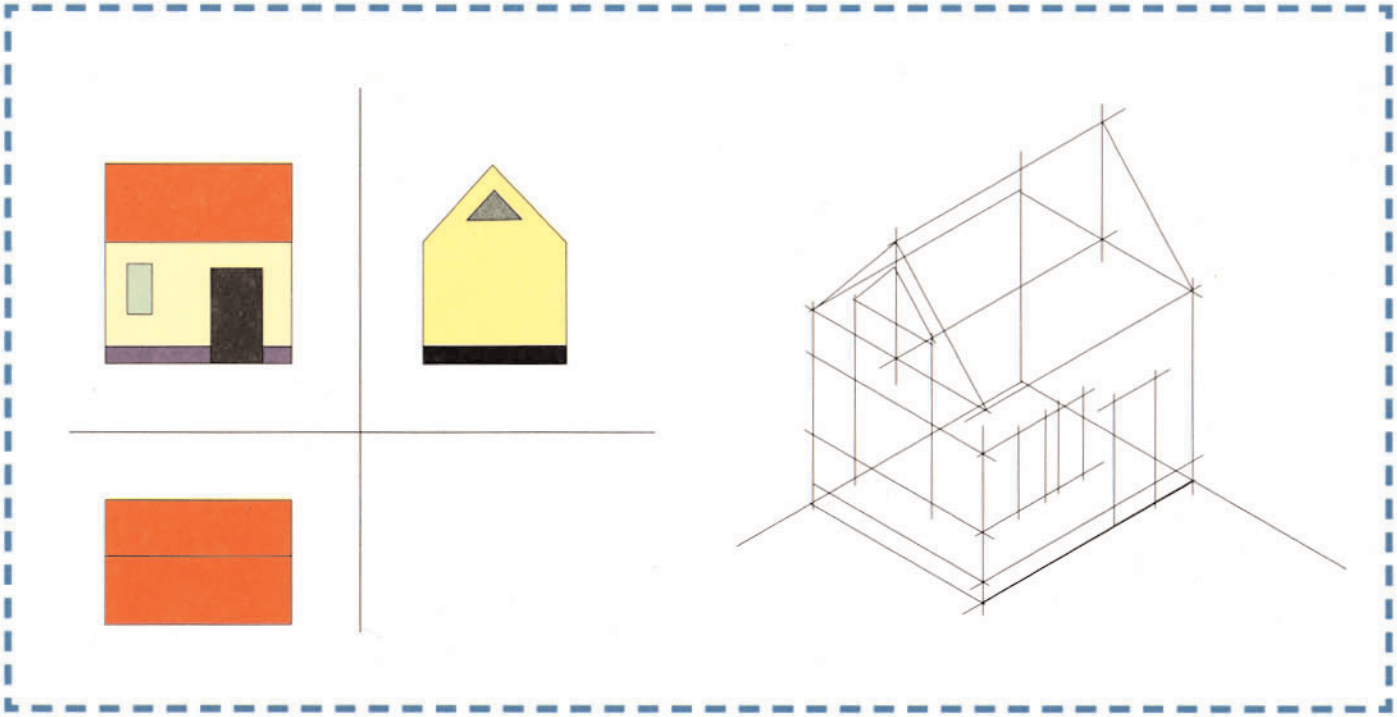

Na levi je ista hiša v pravokotni projekciji, vendar risba ni popolna. Dodaj manjkajoče elemente.

Ime in priimek _____ **Razred** _____ **Datum** _____